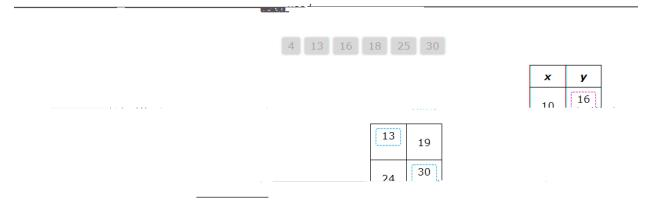
Practice Testt Grade 5 Math Answer Key

Item Position	Item Type	TEKS Alignment	Maximum Number of Points	Correct Answers(s)
1	Multiple Choice	5.2.3.E	1	A
2	Multiple Select	5.1.2.B	2	C: 1.052 E: 1.003 See Appendix 1.1
3	Multiple Choice	5.2.3.K	1	В
5	Multiple Choice	5.2.4.D	1	D
6	Hotspot	5.3.4.H	2	See Appendix 1.3
7	Multiple Choice	5.2.3.G	1	D
8	Multiple Choice	5.4.9.C	1	В
9	Multiple Choice	5.2.4.B	1	D
10	Multiple Choice	5.1.4.F	1	С
11	Equation	5.2.3.K	1	10.25 See Appendix 998 (end)


1.5

The values in the table represent the equation $v = x \pm 6$. Complete the table to represent the relationship between....



1.7

Which points on the coordinate grid represent ordered pairs where the y-coordinate is 2 times the x-coordinate?

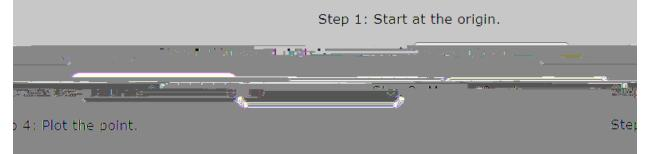


1.6

1.8

Complete the steps that could be used to plot the point at (4, 10) on a coordinate grid.

Choose the correct answer from each drop-down menu to complete the statements.....



1.9

ar tha and the control of the control and the control of the control o a la cance _____ (सो**ा**कसारे ■ พ.มโรงไป การประกาศเป็นสะสมชัย พระการใน หาวยากเป็นไหล่สาว และ บบไป และสมสังการไปที่มีได้ได้และให้สะส่วนไปเป็น และการไป การประกาศเป็นสะสมชัย พระการไป หาวยากเป็นไหล่สาว และความไป และสมสังการไปที่มีได้ได้เสมสำคัญได้ได้และไป และการไป การประกาศเป็นสะสมชัย พระการไป หาวยากเป็นไหล่สาว และความไป และสมสังการไปที่มีได้ได้เสมส์ให้เหลือได้เสมส 4 5 7 8 12 2 1 - 1858, O'' ------- $\{ e_{i} \}_{i \in I}$ --1601.01 1.6.00